पाठ 9

मापन (लम्बाई, वजन, समय, मुद्रा)

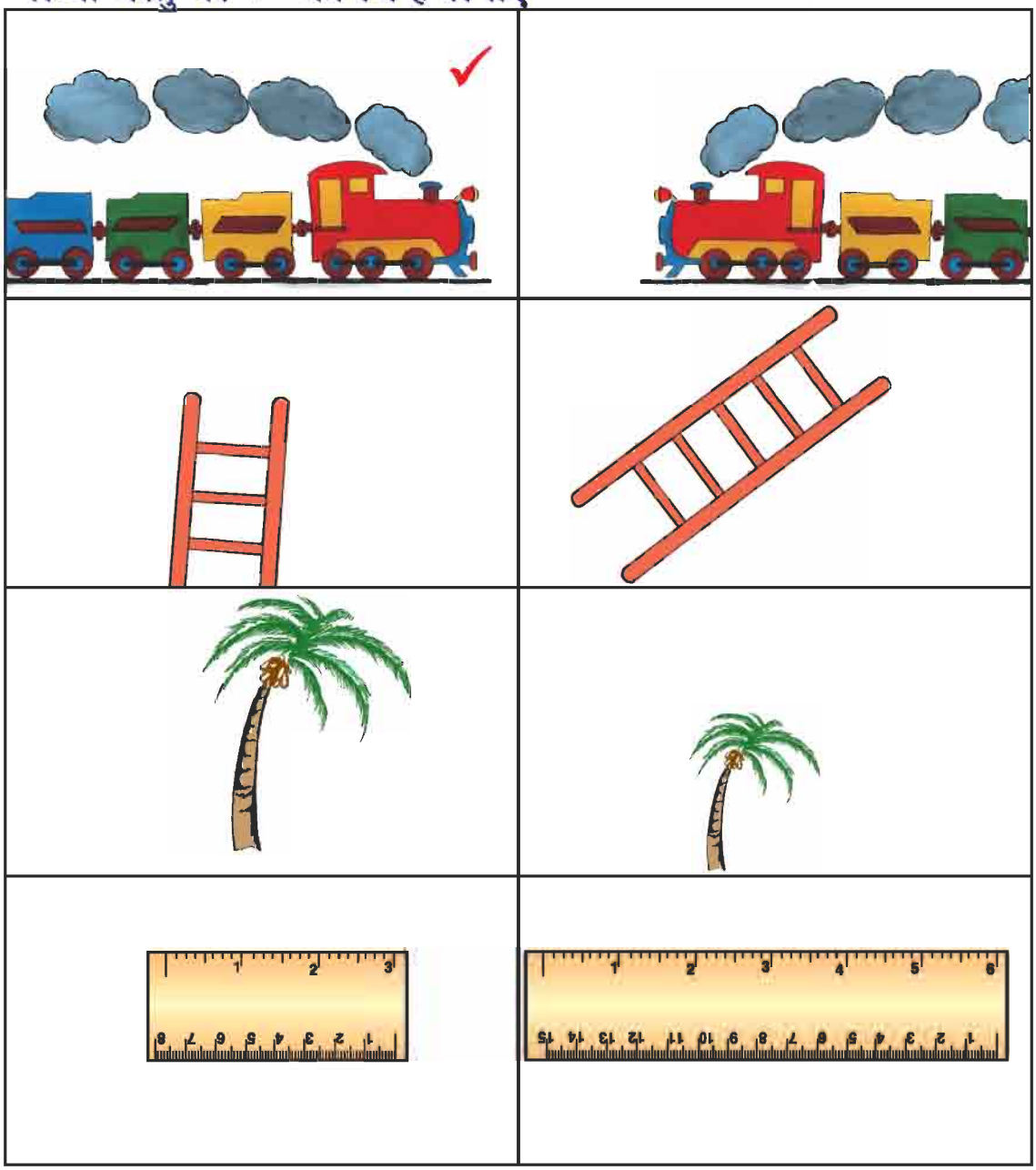

लम्बी वस्तु पर ✓ का चिन्ह लगाएँ

अभ्यास

लम्बी लाईन कौन सी है लिखिए

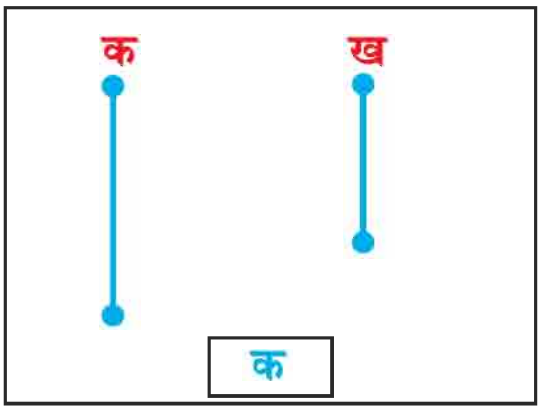

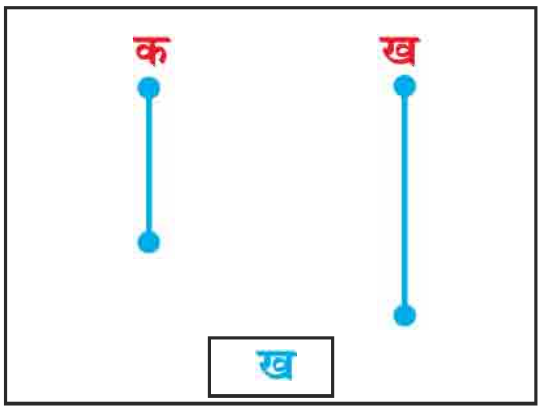

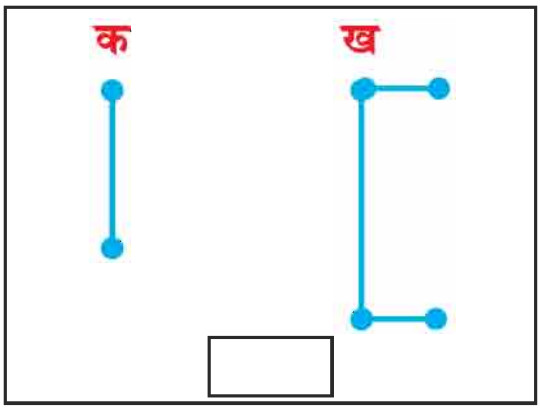

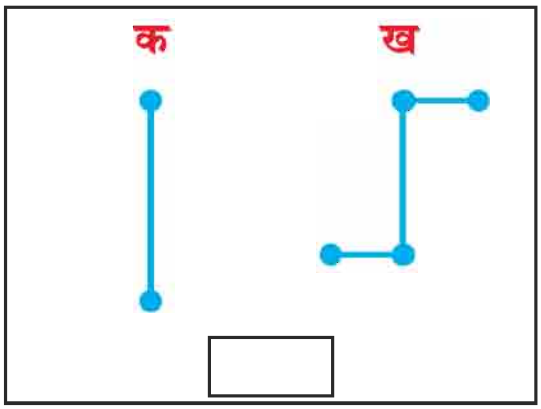

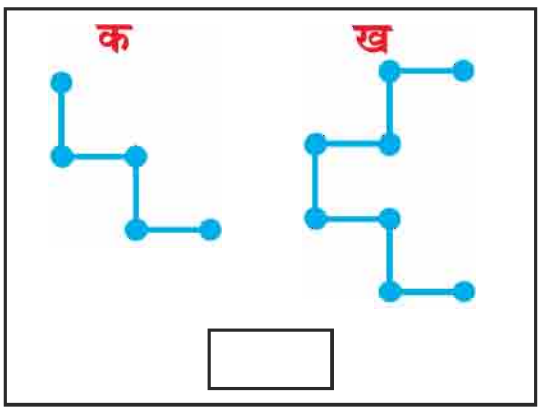

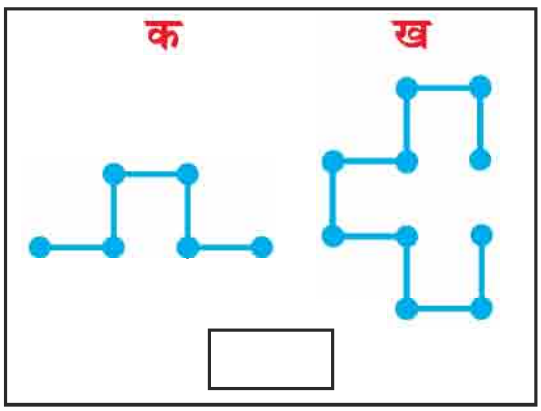

छोटी वस्तु पर गोला लगाएँ

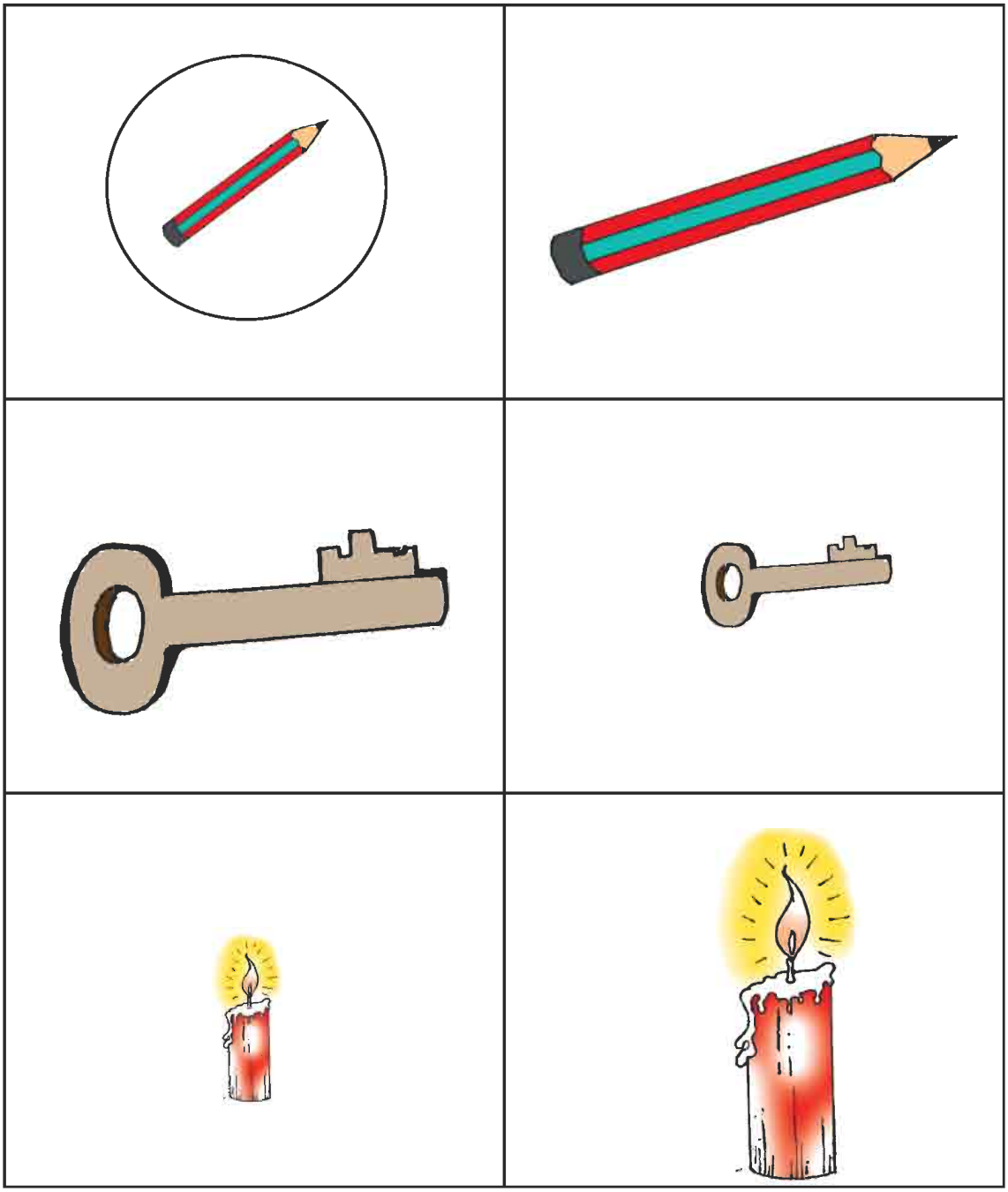

सबसे लम्बी-सबसे छोटी

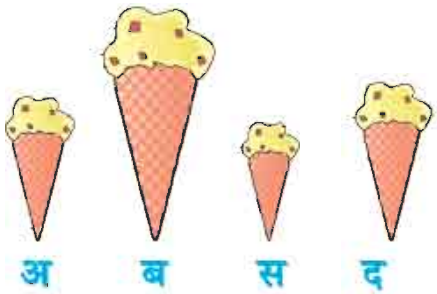

सबसे लम्बी [ब]

सबसे छोटी [स]

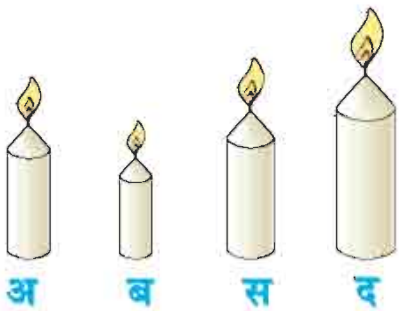

सबसे लम्बी [ ]

सबसे छोटी [ ]

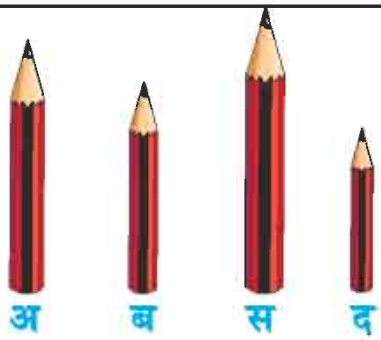

सबसे लम्बी [ ]

सबसे छोटी [ ]

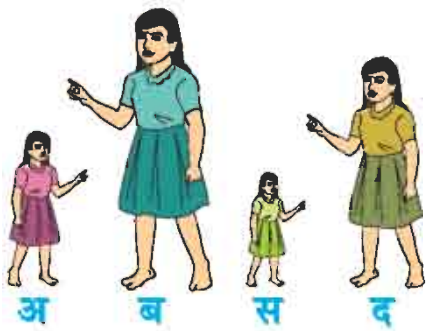

सबसे लम्बी [ ]

सबसे छोटी [ ]

वस्तुओं से तुलना

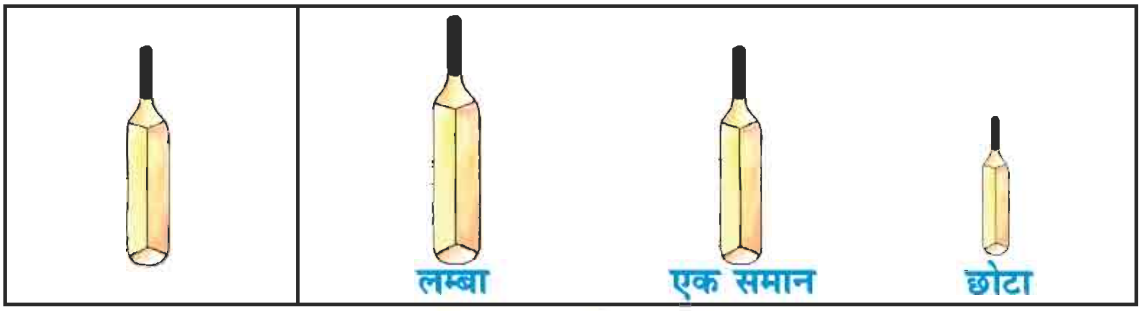

एक समान लम्बाई वाले पर ✓ लगाएँ

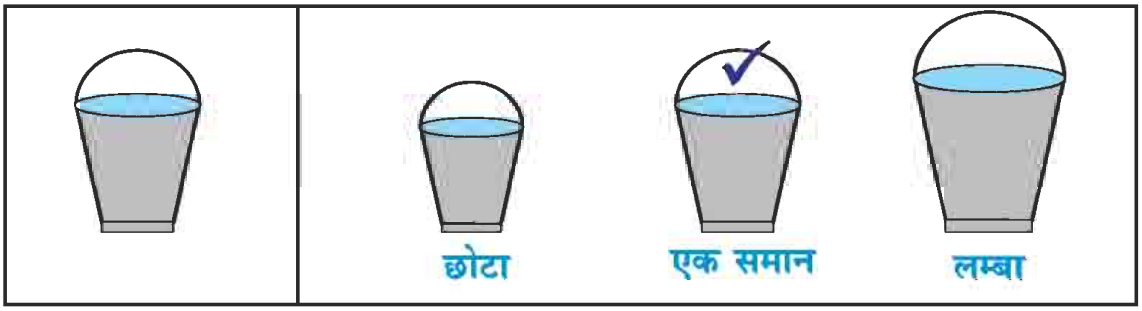

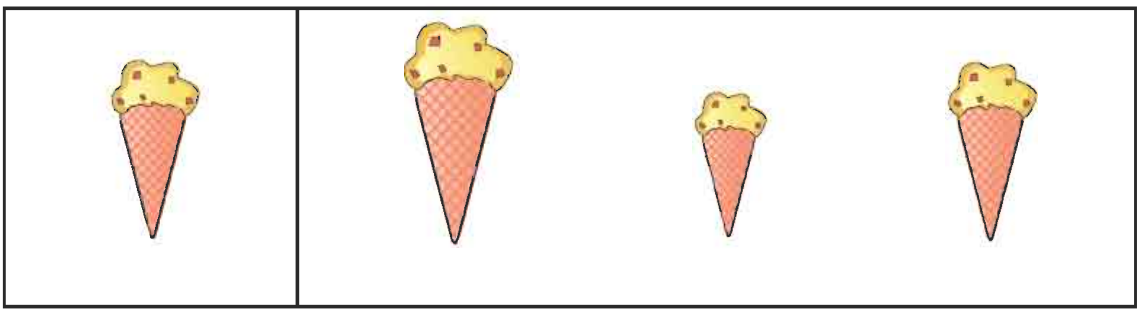

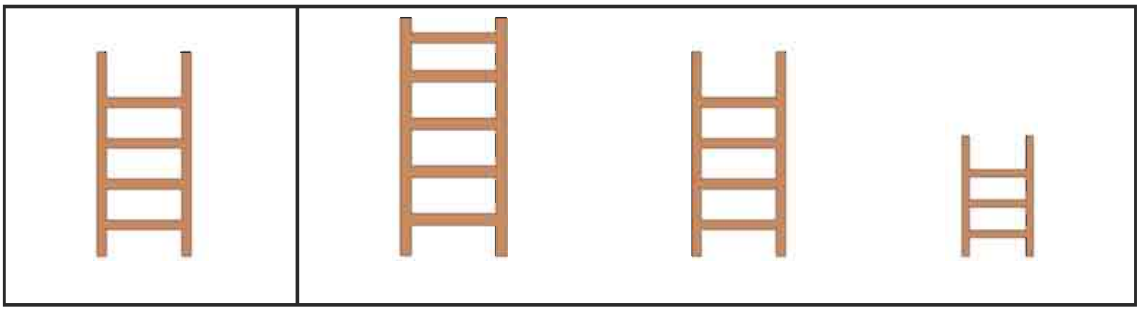

ऊँचे और नीचे

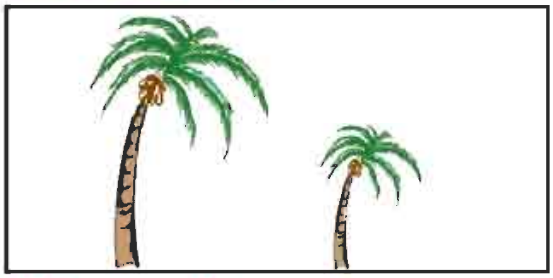

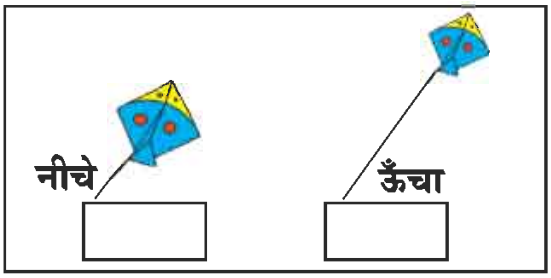

नीचे पर सही (✓) का चिह्न लगाइए।

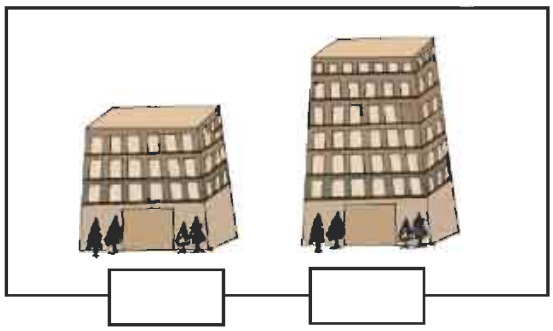

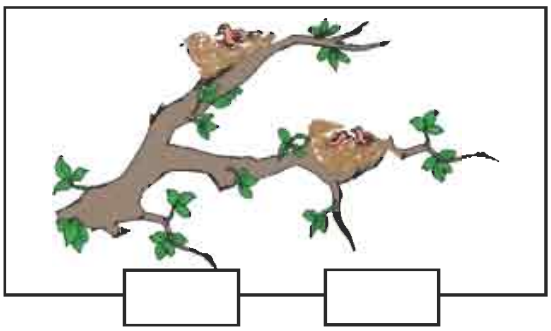

दूर-पास

पास वाले चित्र पर (✓) का चिह्न लगाए

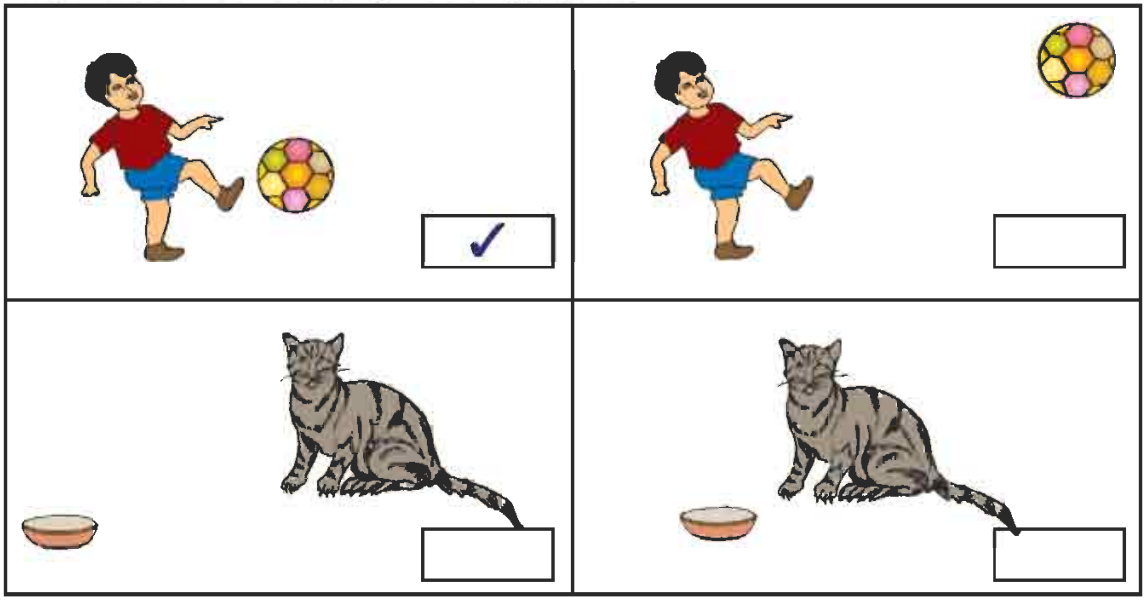

अभ्यास

दूर वाले चित्र पर ✓ का चिन्ह लगाएँ

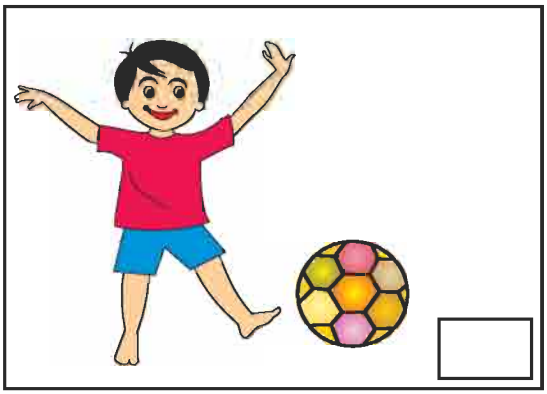

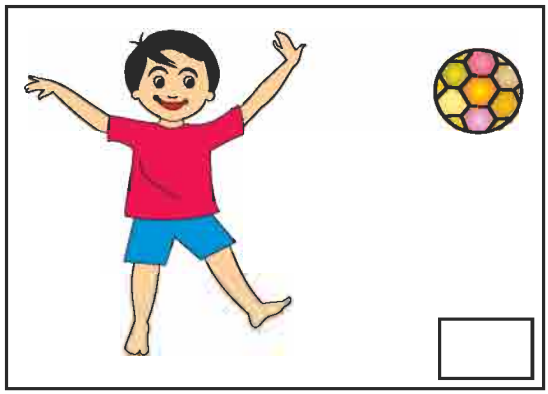

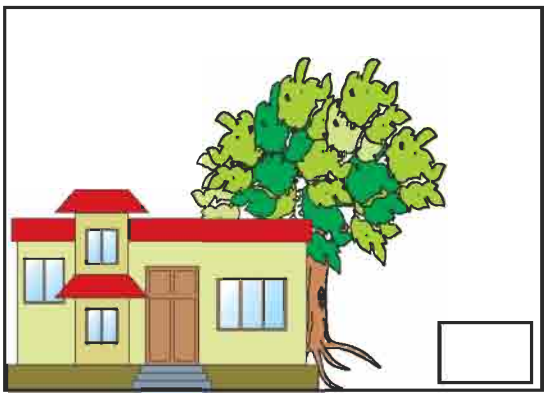

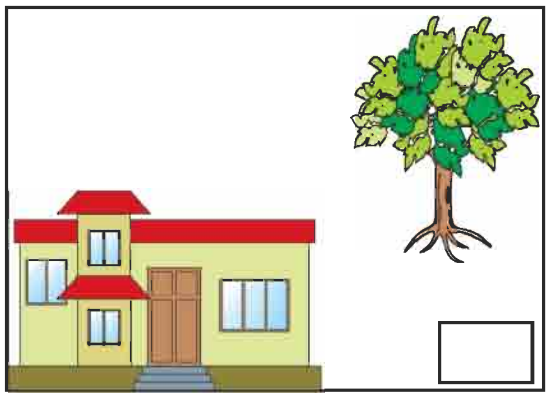

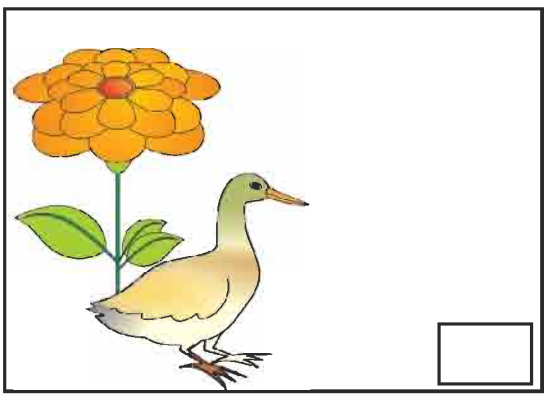

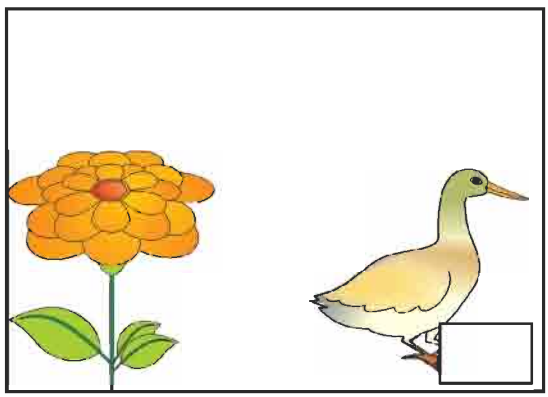

मोटी वस्तु पर गोला लगाएँ

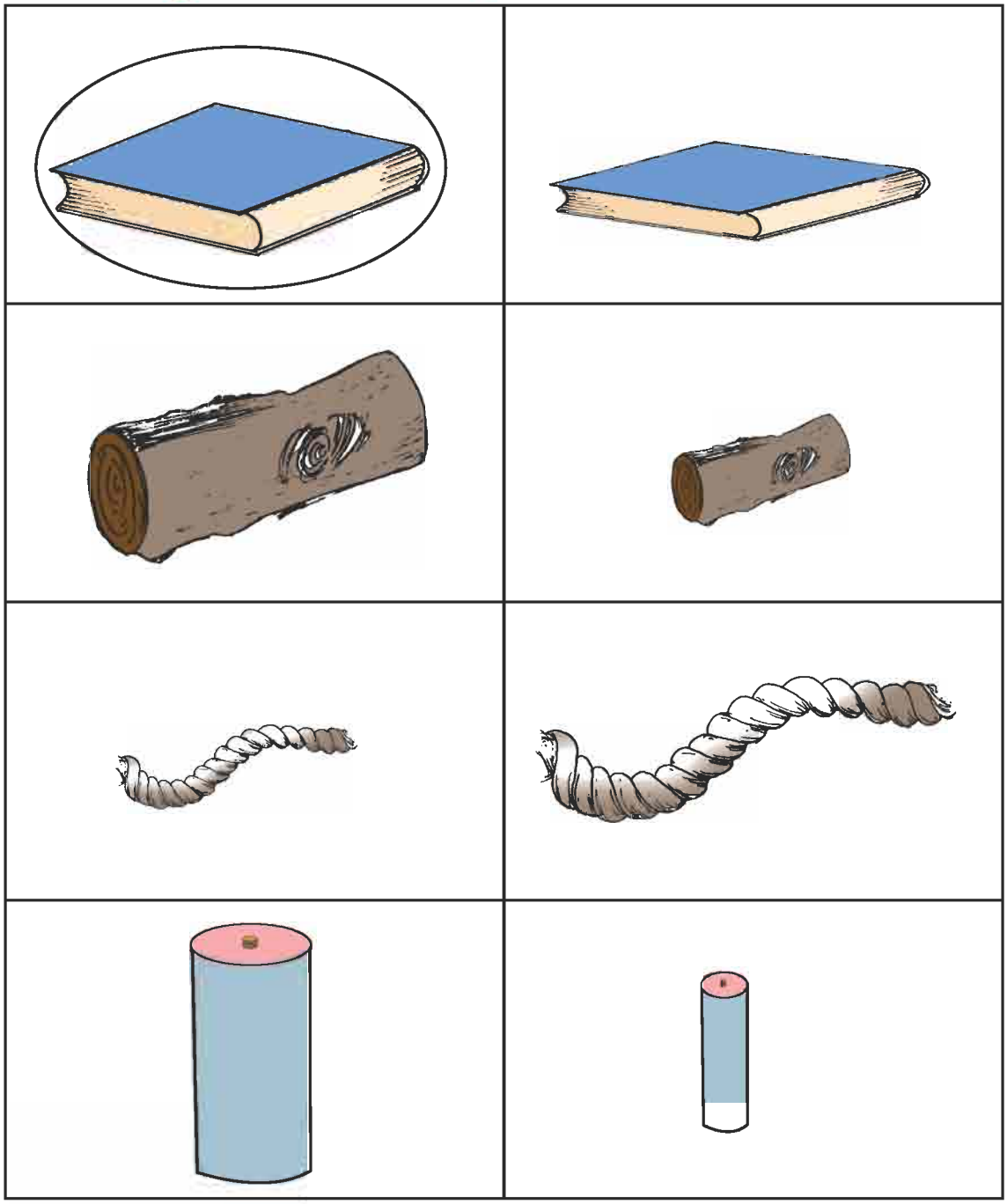

वजन (हल्का-भारी)

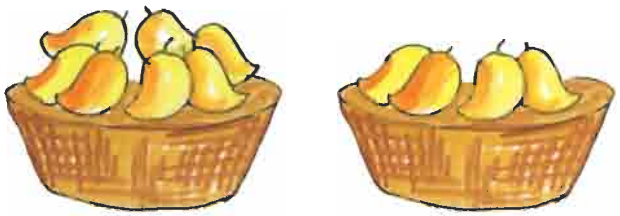

अ ब

हल्का [ब]

भारी [अ]

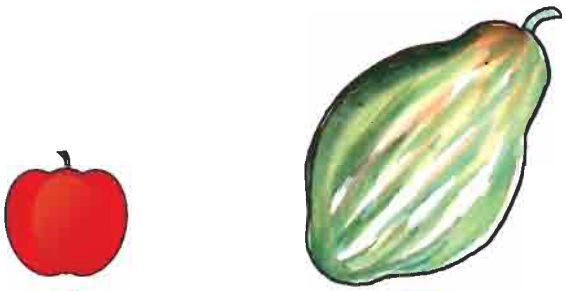

अ ब

हल्का [ ]

भारी [ ]

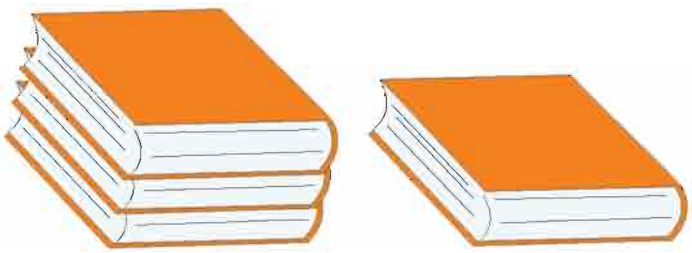

अ ब

हल्का [ ]

भारी [ ]

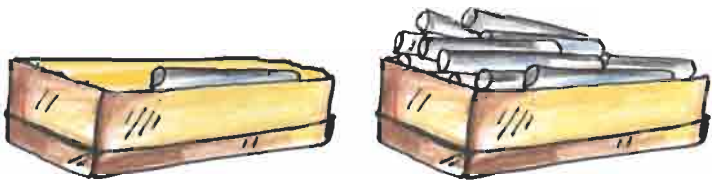

अ ब

हल्का [ ]

भारी [ ]

हल्का-भारी

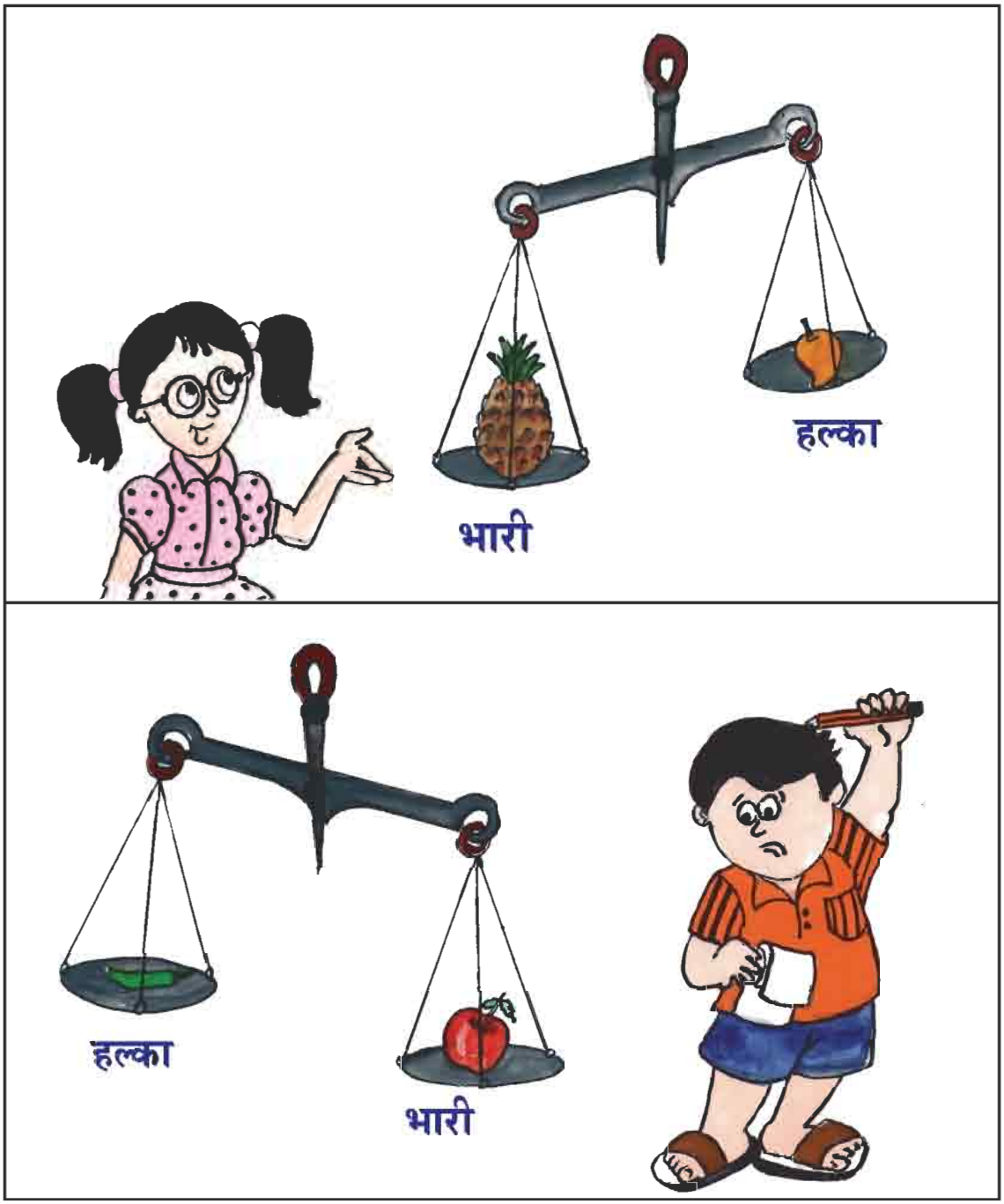

हल्का-भारी

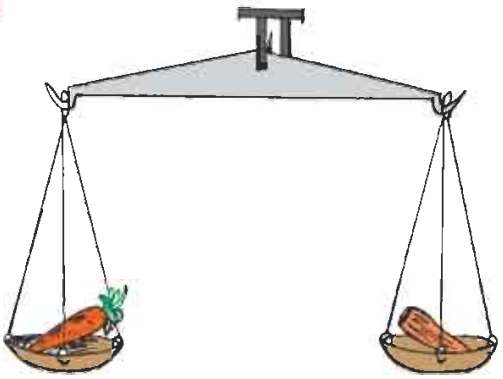

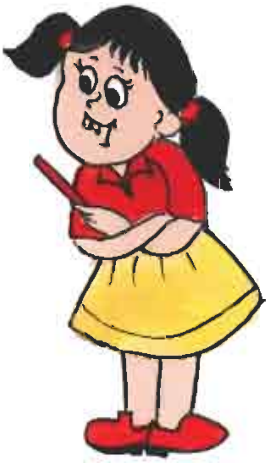

समान भार के

चित्र देखकर हल्का, भारी व समान भार बताएँ

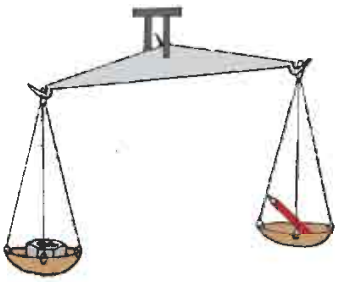

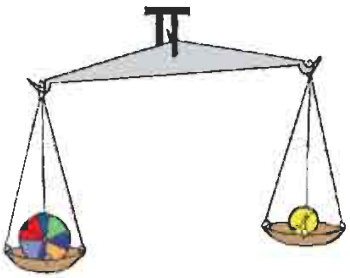

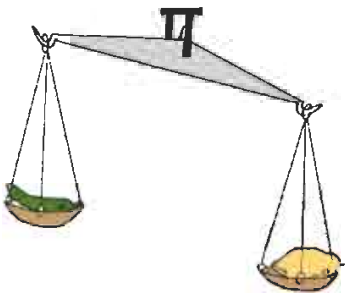

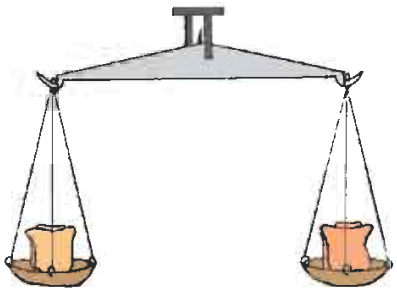

देखें और समझें

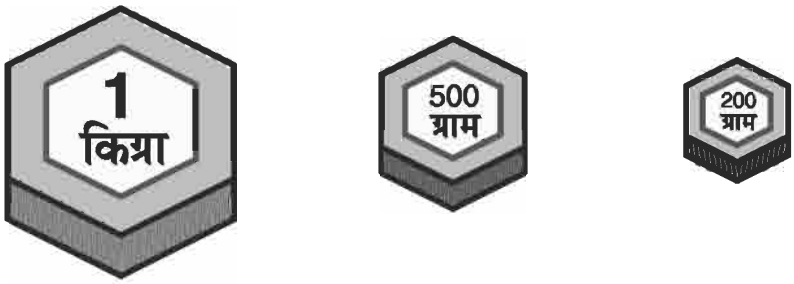

सबसे भारी

सबसे हल्का

सबसे हल्के पर ✓ का चिन्ह लगाएँ

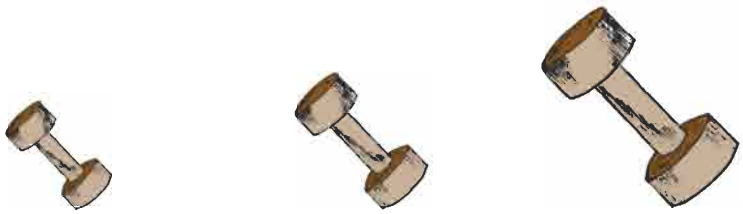

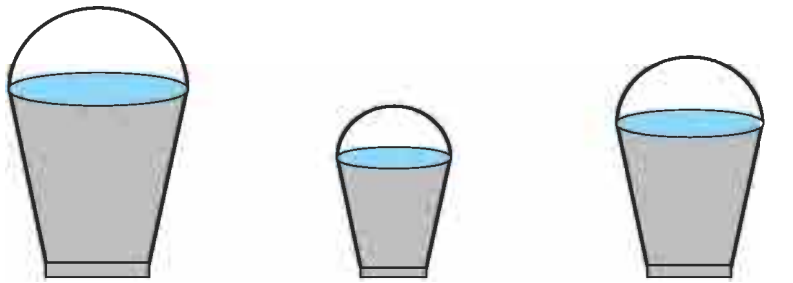

अभ्यास

छोटा-बड़ा

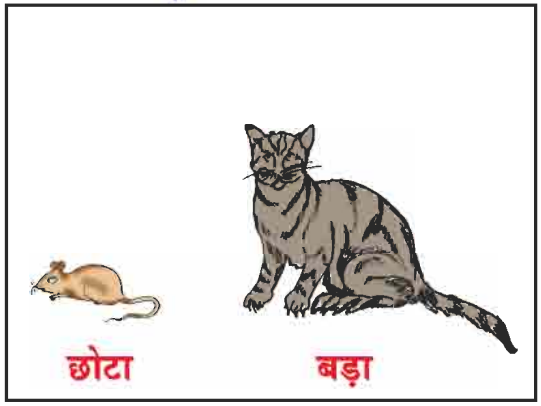

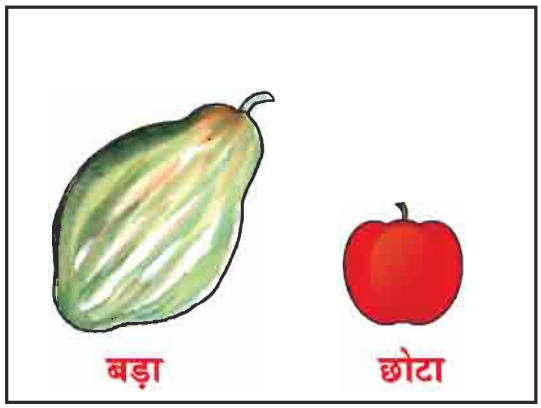

बड़े पर ✓ का निशान लगाएँ

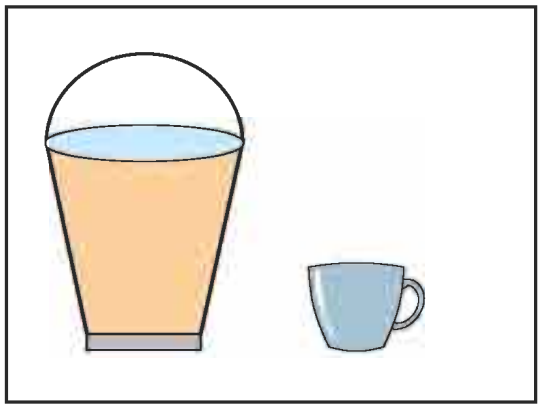

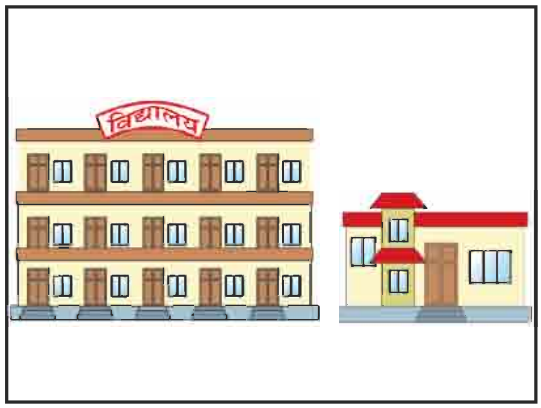

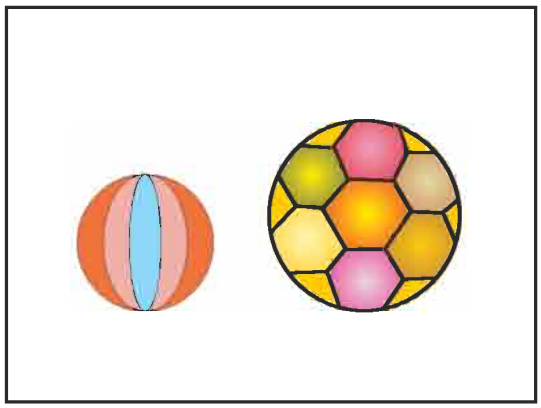

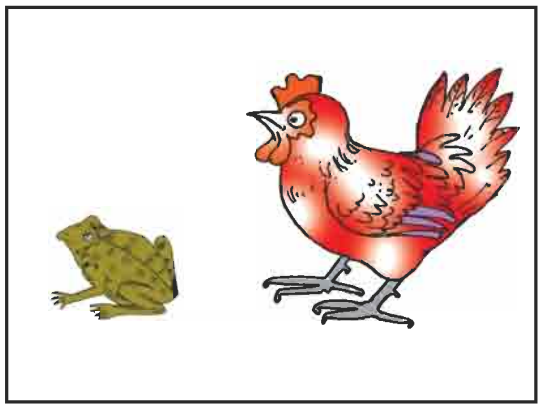

समय

सप्ताह के सात दिन

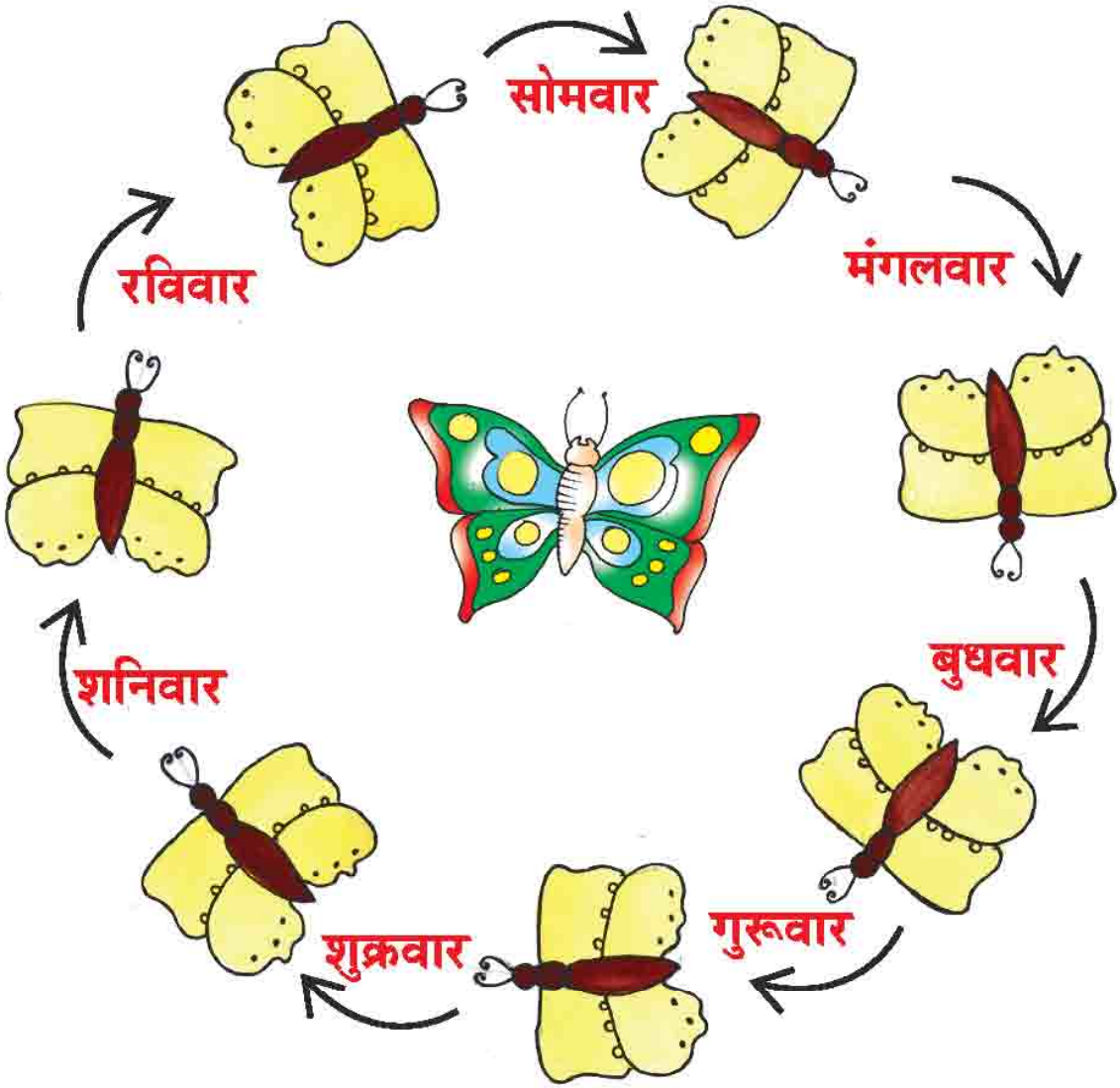

सप्ताह के दिन क्रम से लिखें

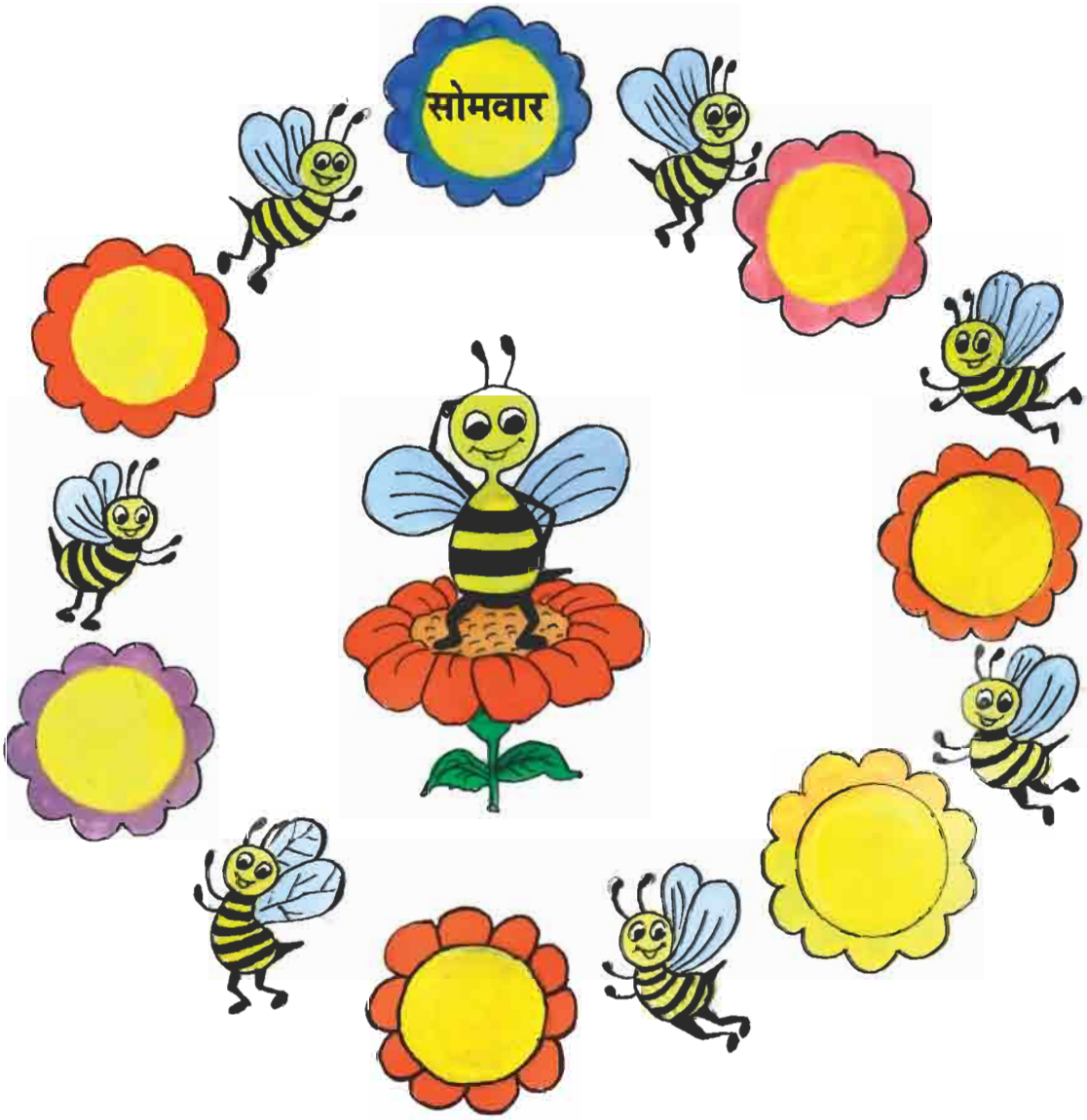

कविता

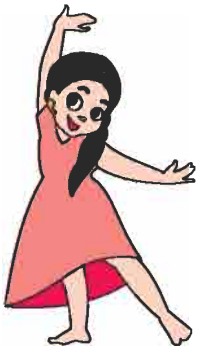

सात दिनों का होता सप्ताह
हर दिन नया-नया उत्साह।

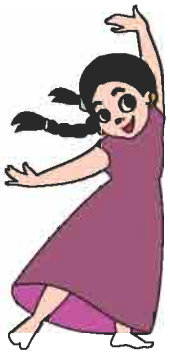

सोमवार दिन गीतों वाला
मंगलवार संगीतों वाला।

बुधवार को खेलम खेला
गुरूवार को गुड़ियों का मेला।

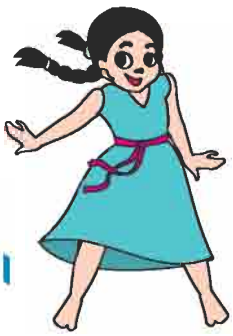

शुक्रवार को चित्र बनाओ
शनिवार को मित्र बनाओ।

रविवार को आनन्द मनाओ
सभी काम झटपट निपटाओ।

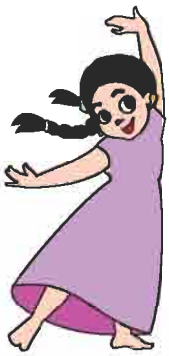

सही समय पर काम करो सब
होशियार बन नाम करो सब।

समय (सही क्रम लिखें)

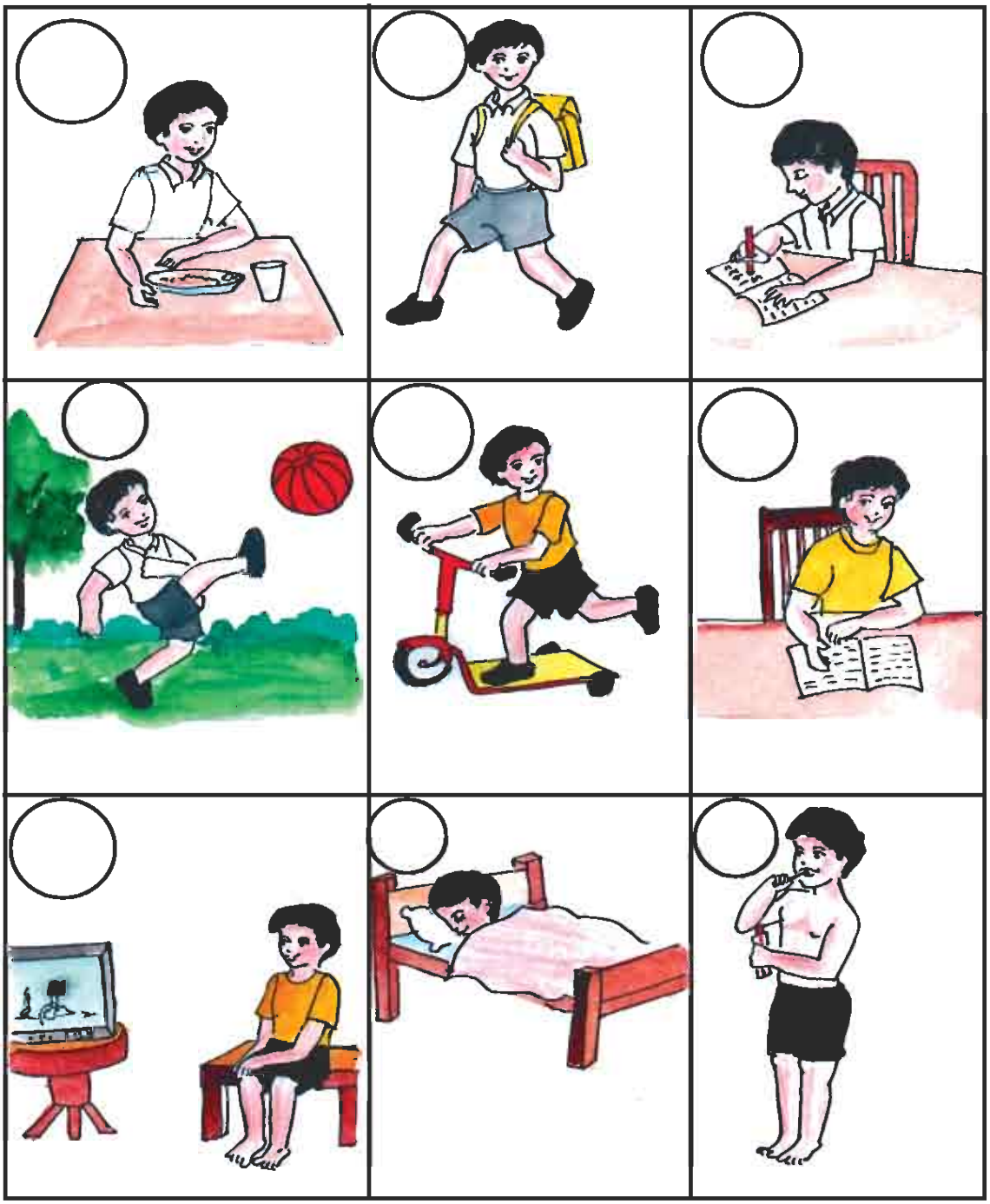

सप्ताह के दिन

सोमवार	-	पहला दिन
मंगलवार	-	दूसरा दिन
बुधवार	-	तीसरा दिन
गुरूवार	-	चौथा दिन
शुक्रवार	-	पाँचवाँ दिन
शनिवार	-	छटवाँ दिन
रविवार	-	सातवाँ दिन

अब लिखिए-

1. आपकी शाला में किस दिन छुट्टी रहती है?
2. सोमवार के पहले कौन सा दिन आता है?
3. सप्ताह के पहले दिन का नाम क्या है?
4. सप्ताह में कितने दिन होते हैं?
5. आपके गाँव/शहर में किस दिन बाजार लगता है?

मुद्रा

भारतीय मुद्रा के सिक्के व नोट

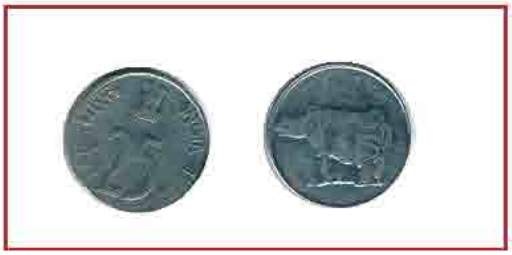

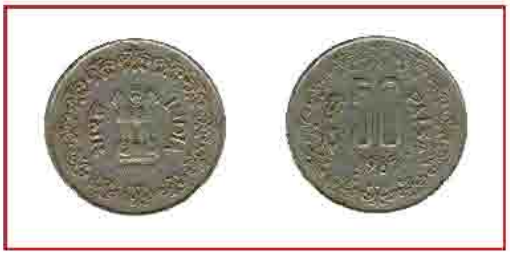

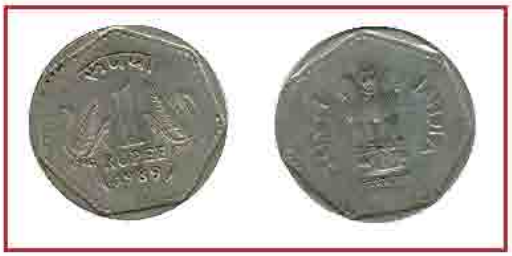

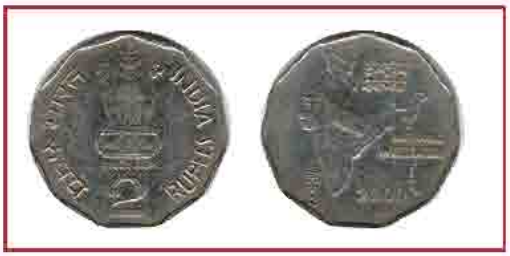

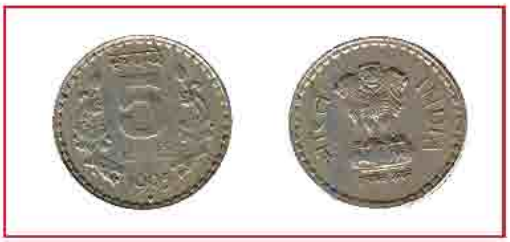

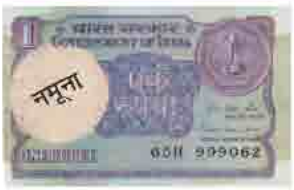

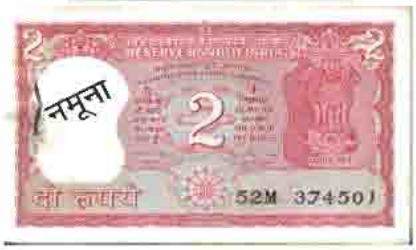

भारतीय मुद्रा के नोट

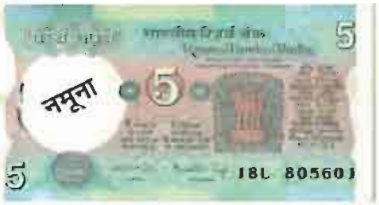

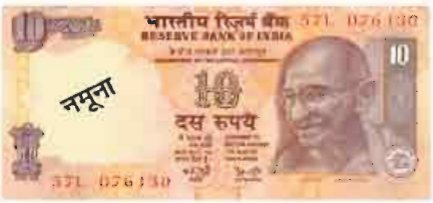

नमूना
5
18L 805603

भारतीय रिज़र्व बैंक
RESERVE BANK OF INDIA

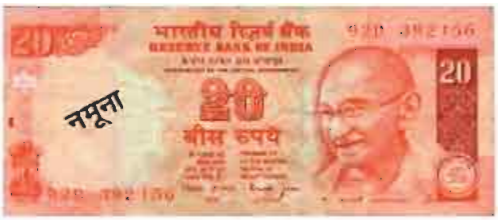

नमूना
10
दस रुपये
10

भारतीय रिज़र्व बैंक
RESERVE BANK OF INDIA

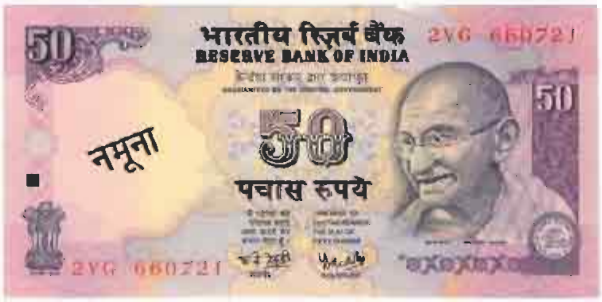

नमूना
20
बीस रुपये
20

भारतीय रिज़र्व बैंक
RESERVE BANK OF INDIA
2VG 660721

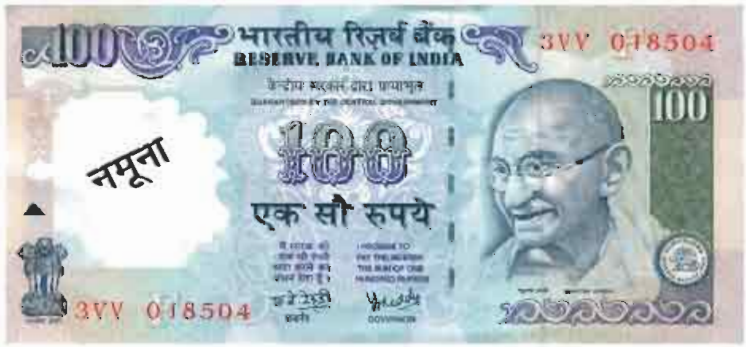

नमूना
50
पचास रुपये
50
2VG 660721

भारतीय रिज़र्व बैंक
RESERVE BANK OF INDIA
3VV 018504
नमूना
100
एक सौ रुपये
100
3VV 018504

खिलौने के नाम एवं उनकी कीमत बोले

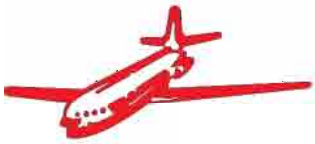 10 रु.	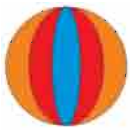 6 रु.	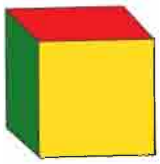 2 रु.
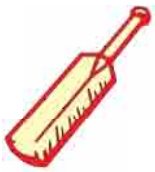 8 रु.	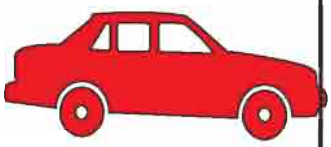 6 रु.	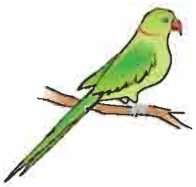 4 रु.
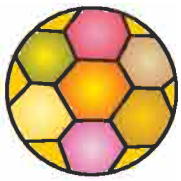 9 रु.	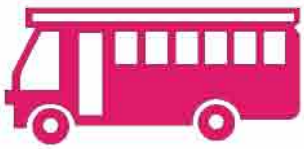 7 रु.	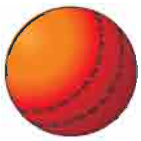 7 रु.
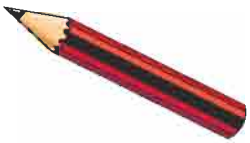 2 रु.	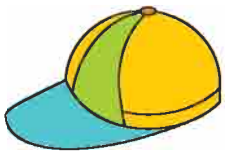 5 रु.	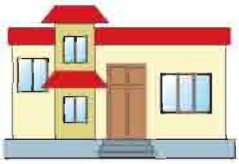 3 रु.

क्र.	खिलौना	मूल्य	दुकानदार को रुपये देना है		
1.	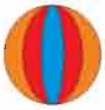	6 रुपये	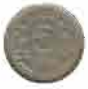	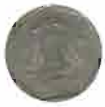	
2.	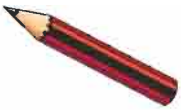	2 रुपये			
3.	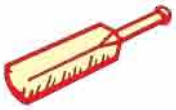	8 रुपये			
4.	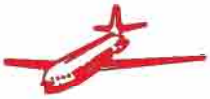	10 रुपये			
5.	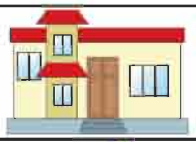	3 रुपये			
6.	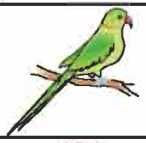	4 रुपये			
7.	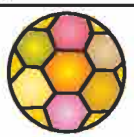	9 रुपये			
8.	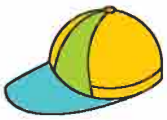	5 रुपये			
9.	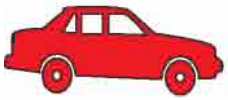	6 रुपये			
10.	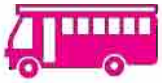	7 रुपये			